Partes — Todo

Aprendiendo aritmética

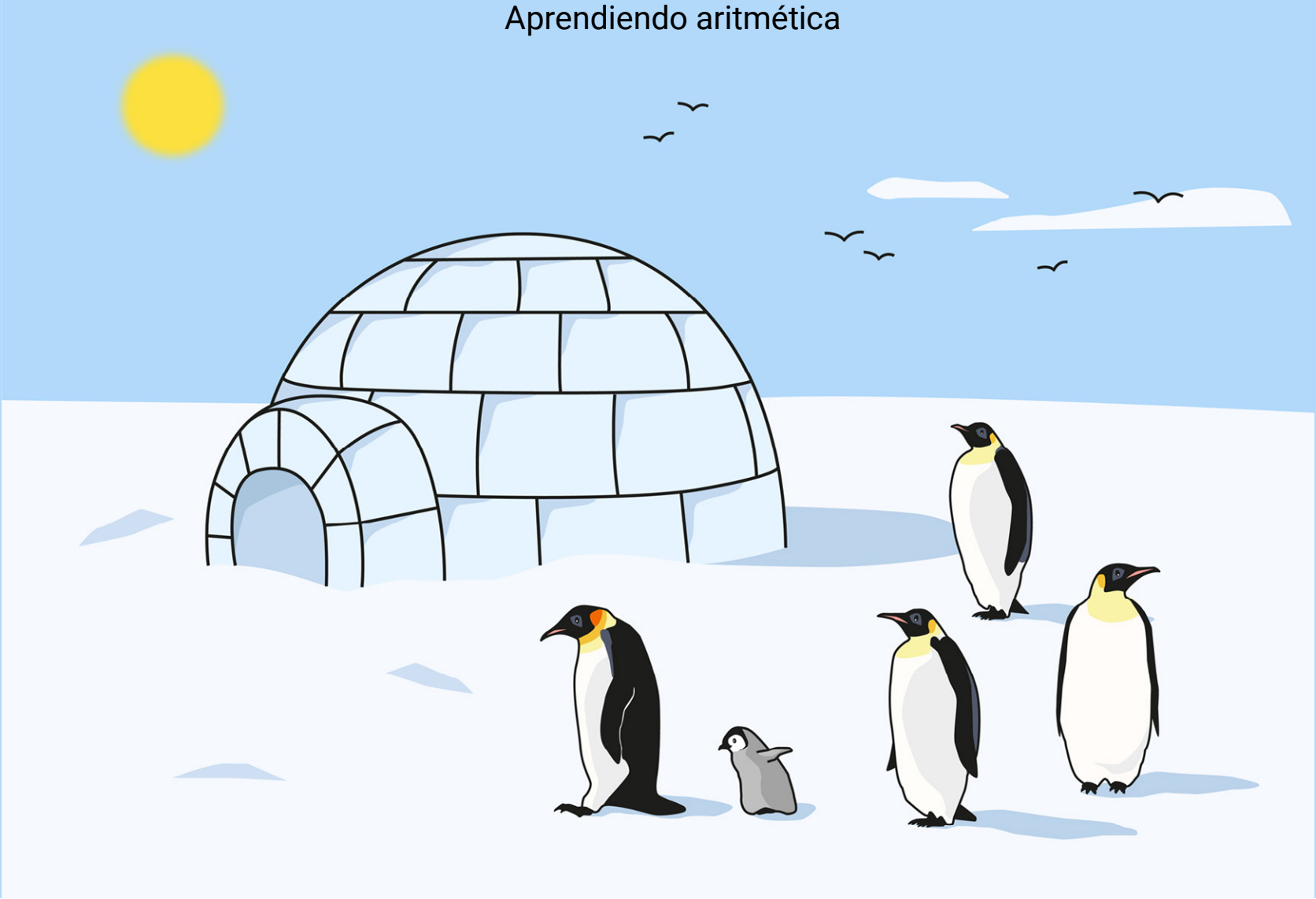

Fotografías #Soyvisual - Licencia: CC (BY-NC-SA). Material creado por Tropical (tropicalestudio.com)

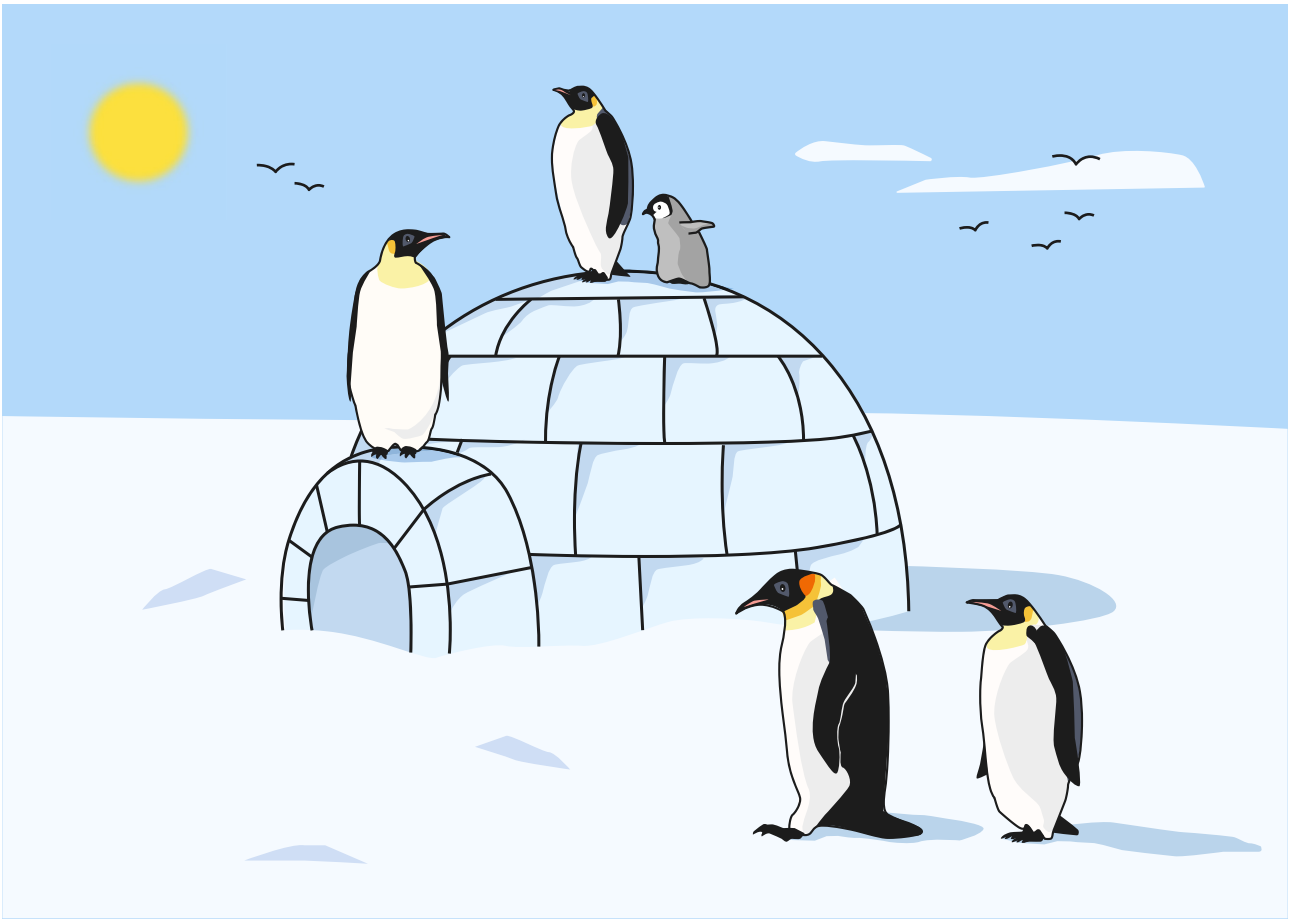

1- Algunos pingüinos están sobre el iglú. ¿Cuántos?

_____

2- Algunos están sobre el hielo. ¿Cuántos?

_____

3- ¿Cuántos pingüinos hay en total?

_____ + _____ = _____

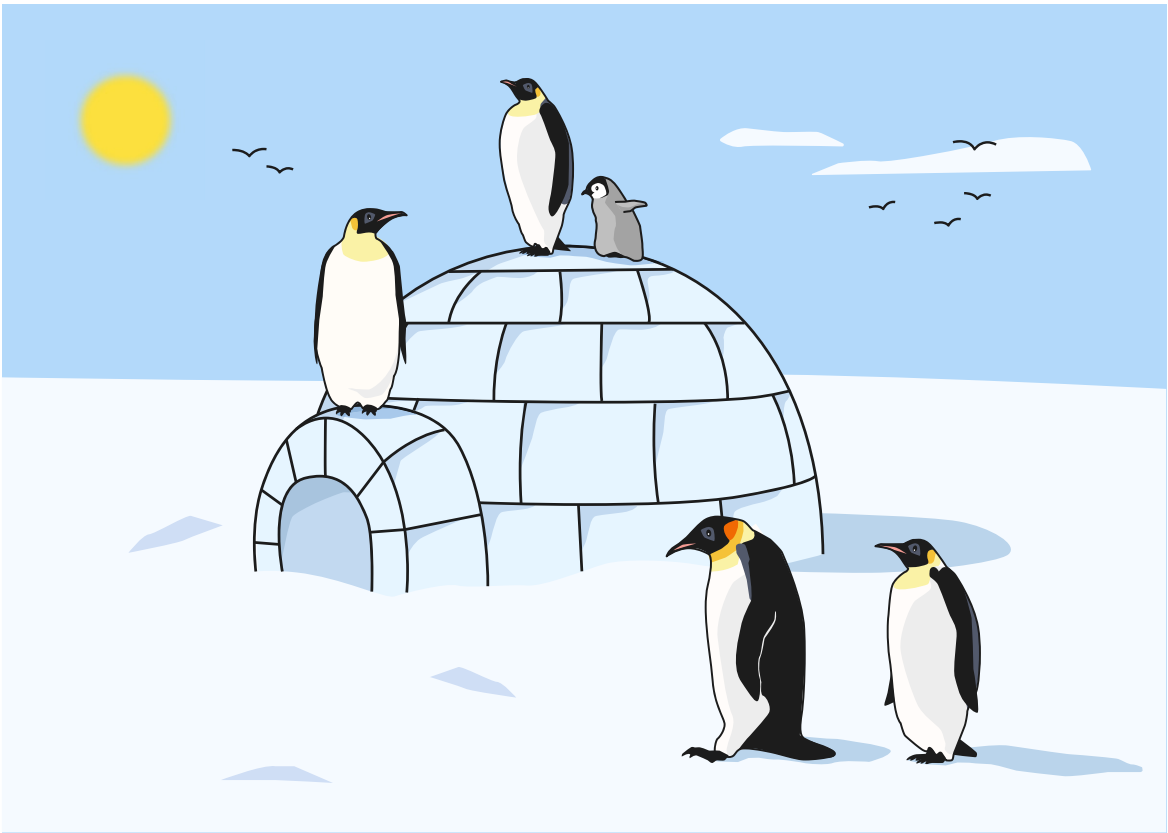

1-

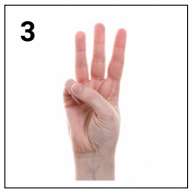

Algunos pingüinos están sobre el iglú. ¿Cuántos?

2-

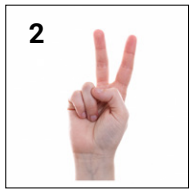

Algunos están sobre el hielo. ¿Cuántos?

3-

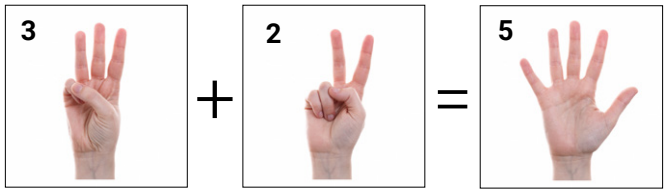

¿Cuántos pingüinos hay en total?

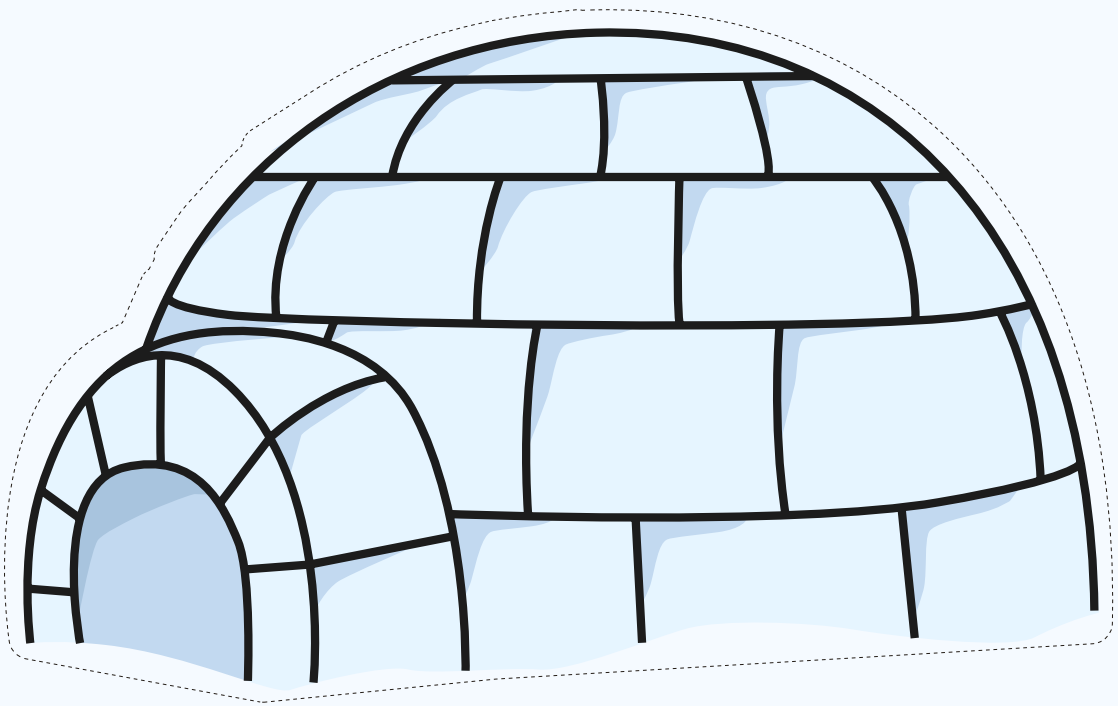

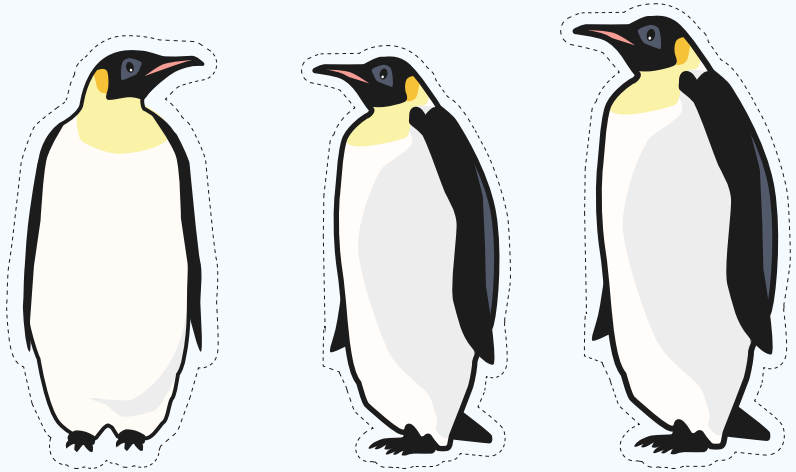

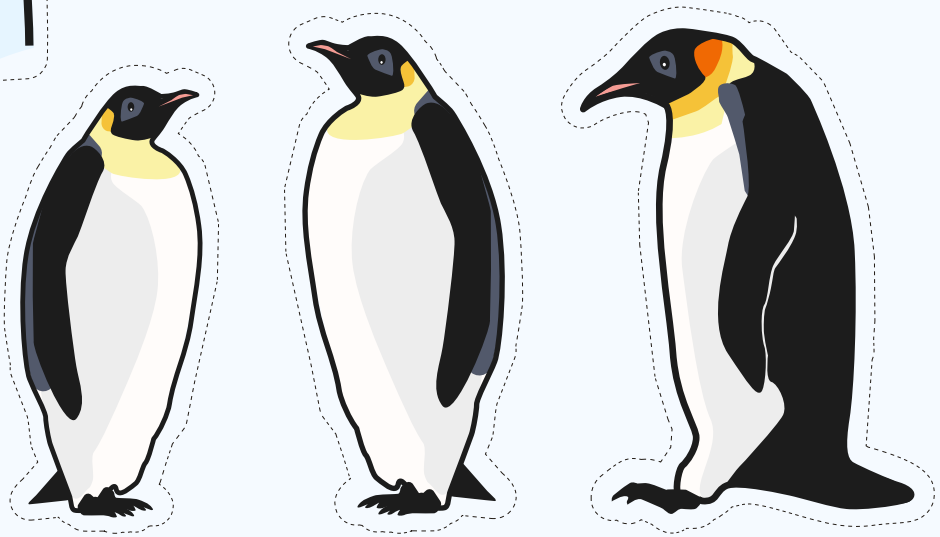

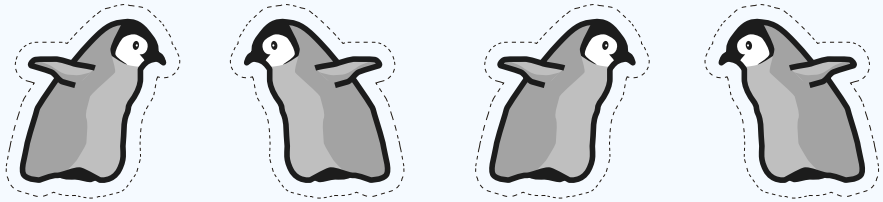

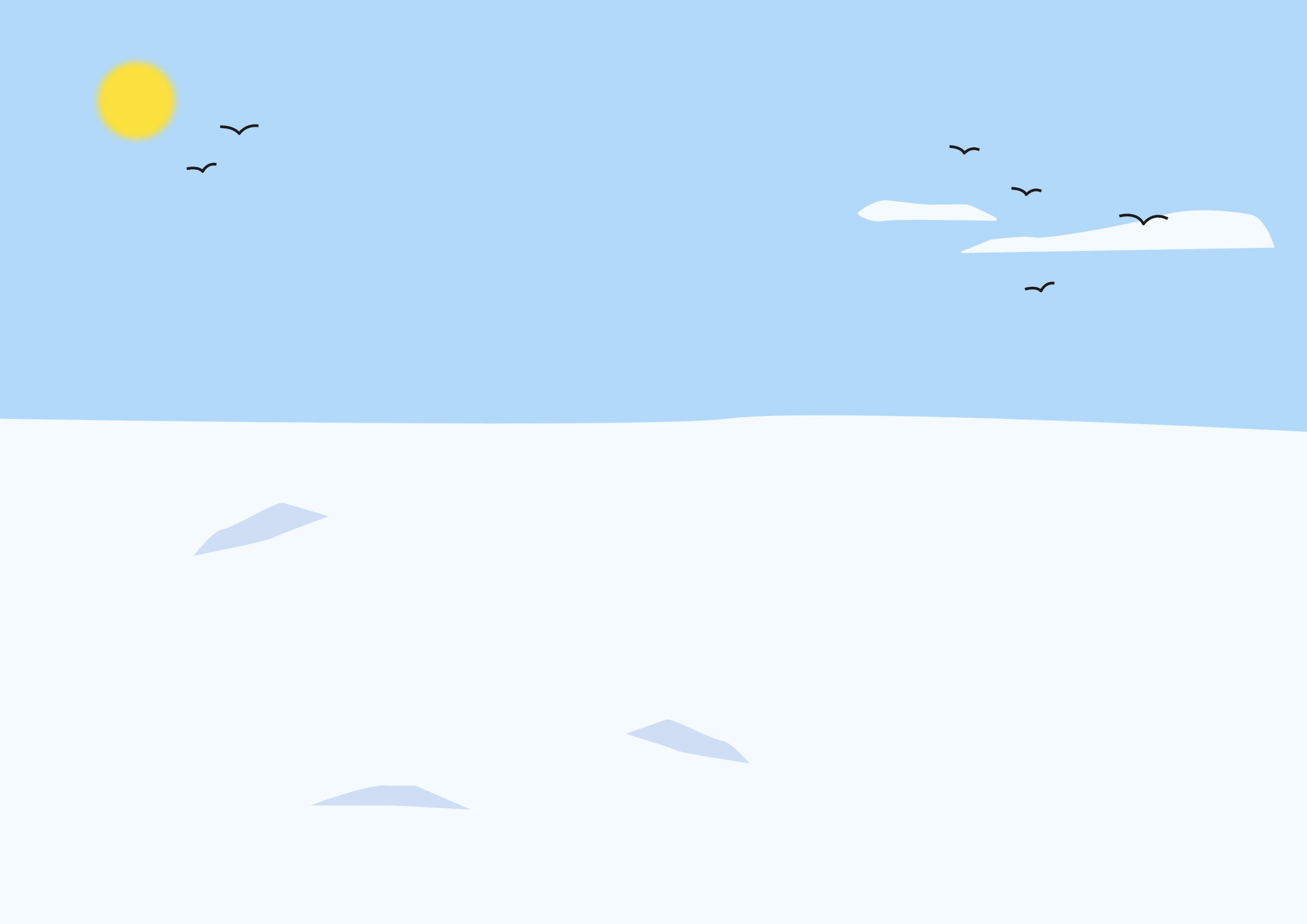

Ahora te toca a ti. Recorta las figuras y monta tu propia histórica sobre el escenario.

Escribe tu historia en el lenguaje de las matemáticas.

	+	-	=	
0	1	2	3	4
5	6	7	8	9

Escribe tu historia en el lenguaje de las matemáticas.

+	-	=			
0 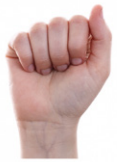	1 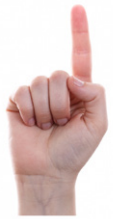	2 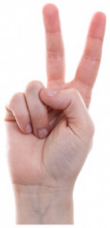	3 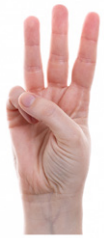	4 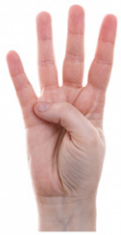	5 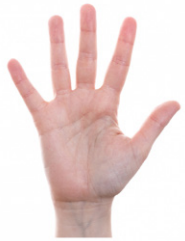
0 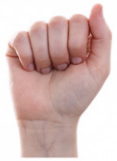	1 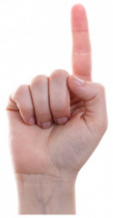	2 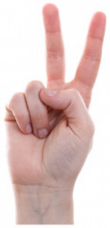	3 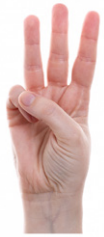	4 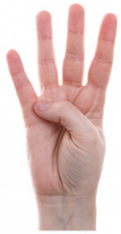	5 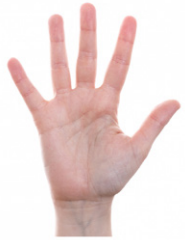